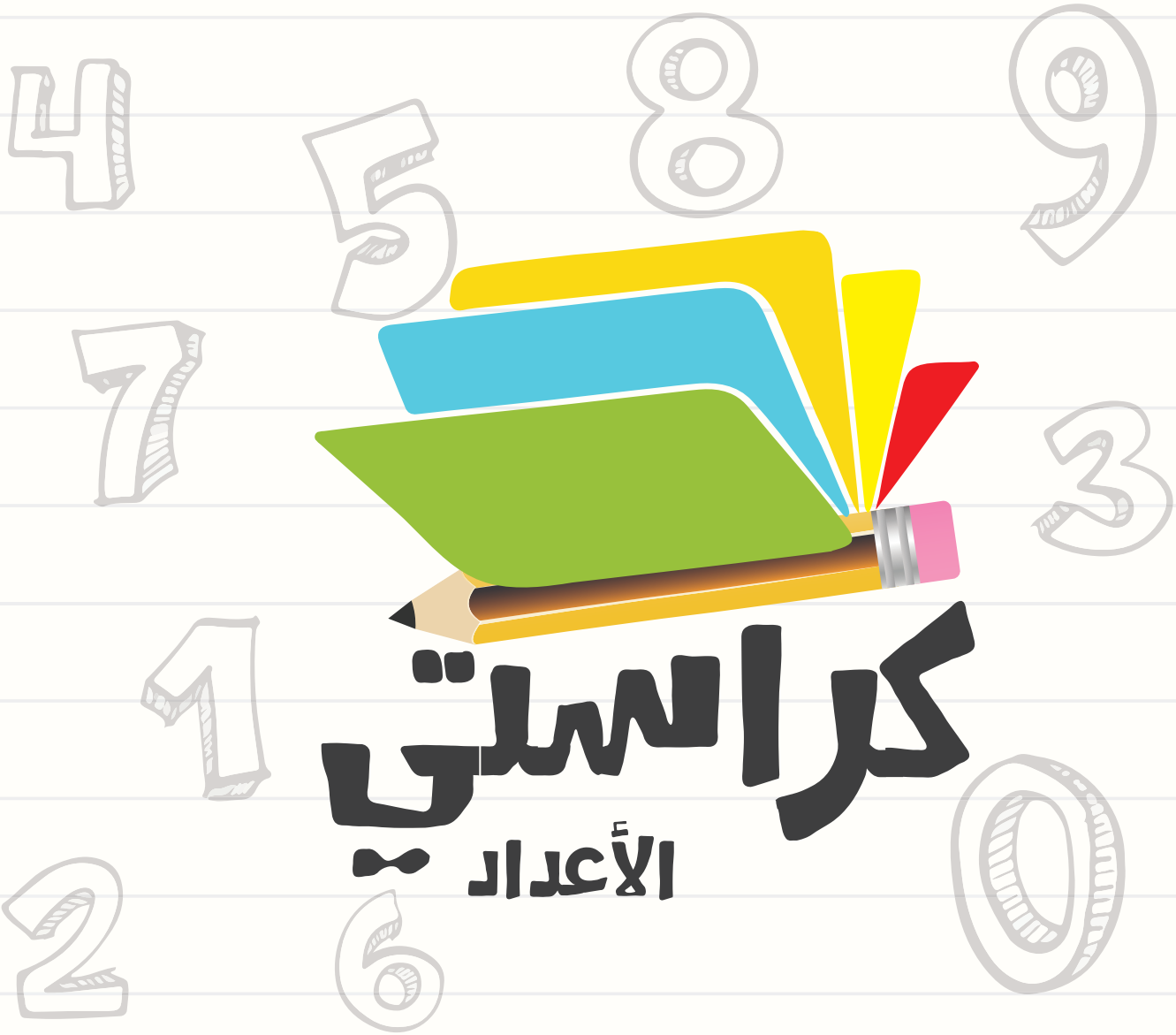

إعداد: سهى مصاروة - جمعة، أخصّائية علاج وظيفي

مؤلفة السلسلة التحضيرية :

- رفيقي الاول نحو الصف الاول - الجزء الاول
- رفيقي الاول نحو الصف الاول - الجزء الثاني
- الى عالم الروضة
- الكنز
- الاداة العلاجية "مزرعة الجد احمد "

تصميم: سجى مصاروة

كراستي
الأعداد

1

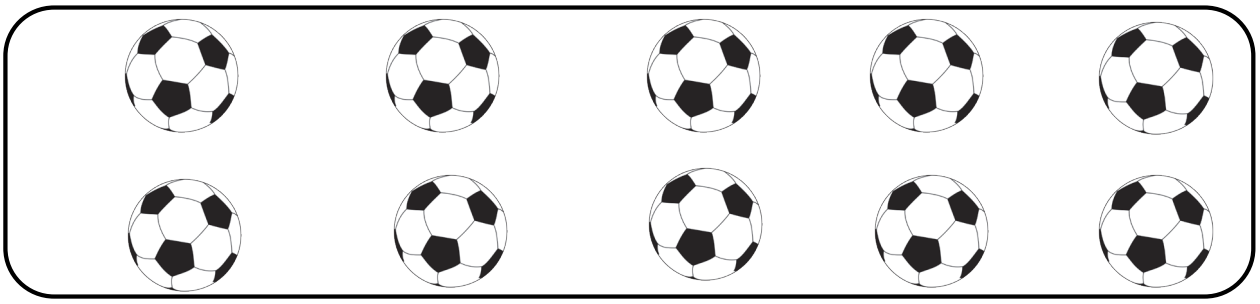

اكتب الرقم 1 بالاتجاه الصحيح:

1 1 1 1 1

أحط بدائرة حول الرقم 1:

10 8 5 8 7 6
1 2 6 3 5 1 8 3
10 7 6 1 1 2 1 7 1 3
9 8 6 4 5 4 3 8

ألصق لاصقة واحدة :

لون كرة واحدة فقط:

كراسلي الأعداد

2

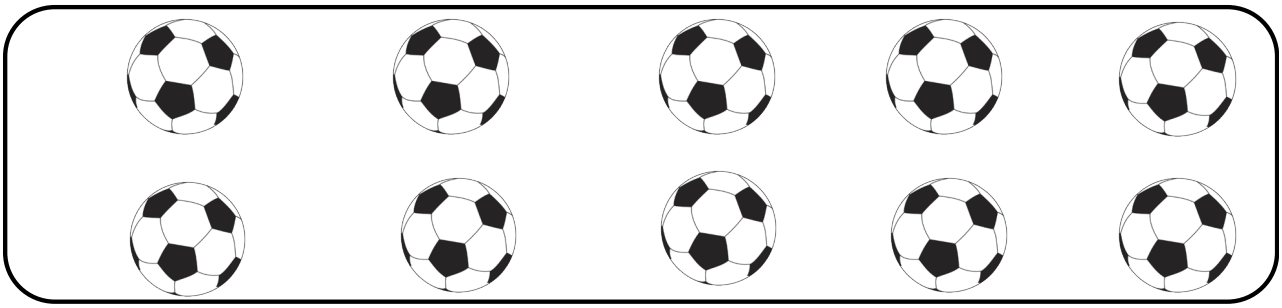

اكتب الرقم 2 بالاتجاه الصحيح:

2 2 2 2 2

أحط بدائرة حول الرقم 2:

10 8 5 8 7 6
1 2 6 3 5 1 8 3
10 7 6 1 1 2 1 7 1 3
9 8 6 4 5 4 3 8

ألصق لاصقتين :

لون كرتين:

3

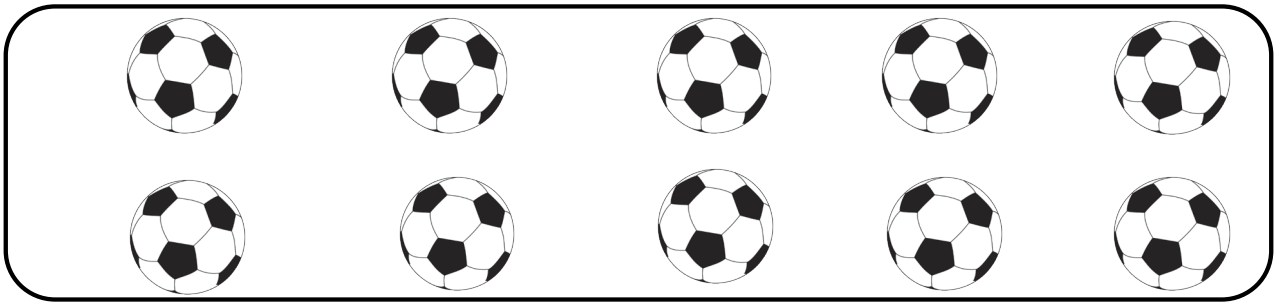

اكتب الرقم 3 بالاتجاه الصحيح:

3 3 3 3 3

أحط بدائرة حول الرقم 3 :

10 8 5 8 7 6
1 2 6 3 5 1 8 3
10 7 6 1 1 2 1 7 1 3
9 8 6 4 5 4 3 8

ألصق 3 لاصقات :

لون 3 كرات فقط:

كراستي
الأعداد

4

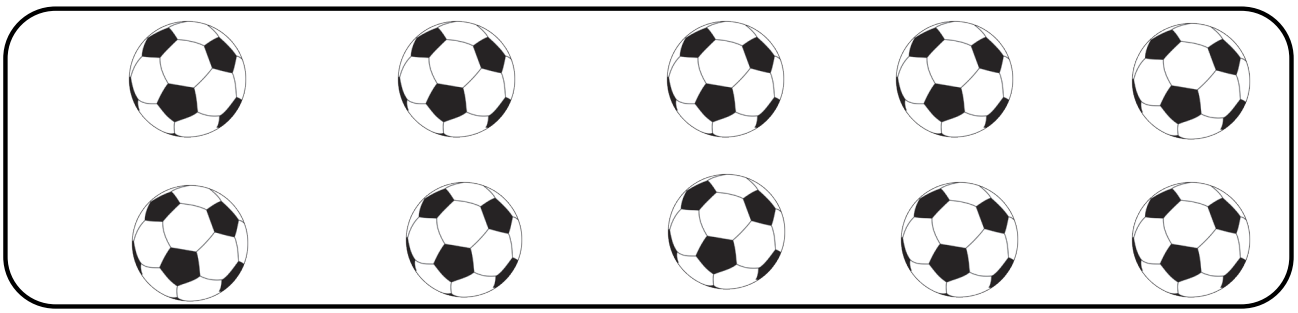

اكتب الرقم 4 بالاتجاه الصحيح:

4 4 4 4 4

أحط بدائرة حول الرقم 4 :

10 8 5 8 7 6
1 2 6 3 5 1 8 3
10 7 6 1 1 2 1 7 1 3
9 8 6 4 5 4 3 8

ألصق 4 لاصقات :

لون 4 كرات فقط:

كراستي
الأعداد

5

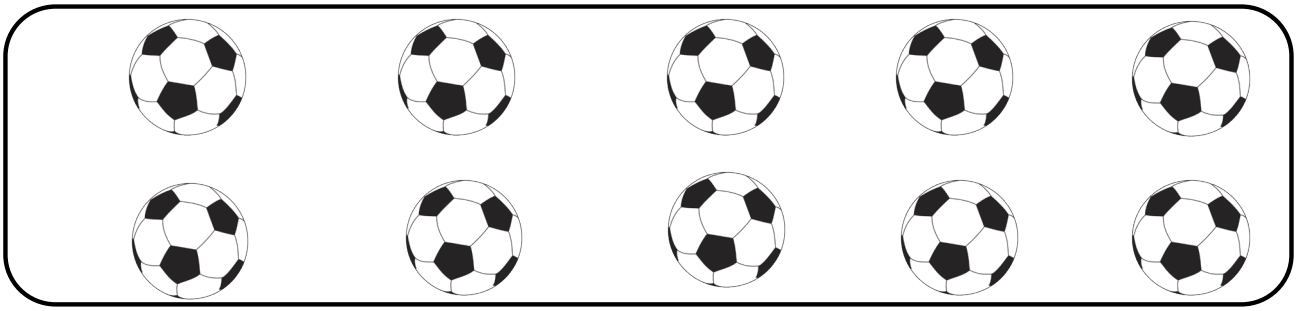

اكتب الرقم 5 بالاتجاه الصحيح:

5 5 5 5 5

أحط بدائرة حول الرقم 5 :

10 8 5 8 7 6
1 2 6 3 5 1 8 3
10 7 6 1 1 2 1 7 1 3
9 8 6 4 5 4 3 8

ألصق 5 لاصقات :

لون 5 كرات فقط:

كراستي
الأعداد

6

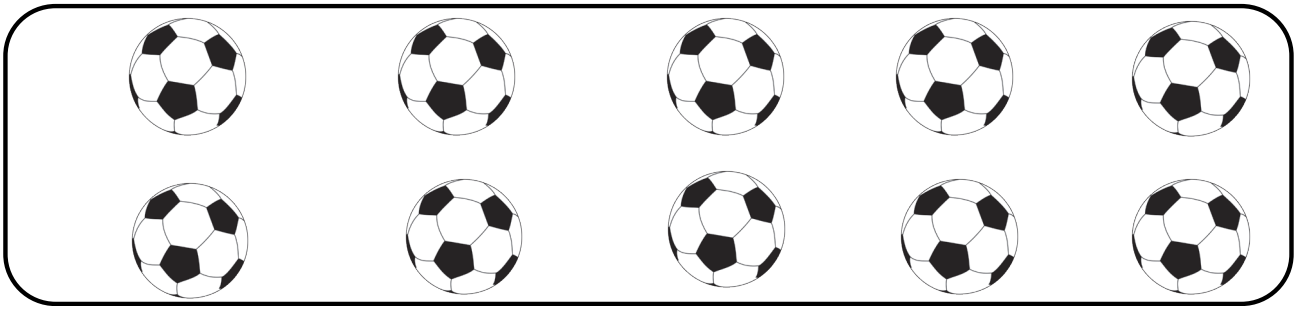

اكتب الرقم 6 بالاتجاه الصحيح:

6 6 6 6 6

أحط بدائرة حول الرقم 6 :

10 8 5 8 7 6
1 2 6 3 5 1 8 3
10 7 6 1 1 2 1 7 1 3
9 8 6 4 5 4 3 8

ألصق 6 لاصقات :

لون 6 كرات فقط:

كراستي
الأعداد

7

اكتب الرقم 7 بالاتجاه الصحيح:

7 7 7 7 7

أحط بدائرة حول الرقم 7 :

10 8 5 8 7 6
1 2 6 3 5 1 8 3
10 7 6 1 1 2 1 7 1 3
9 8 6 4 5 4 3 8

ألصق 7 لاصقات :

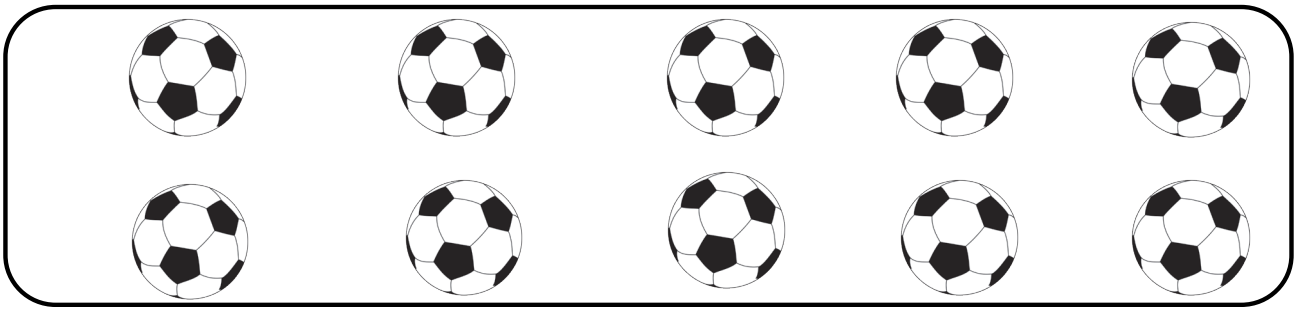

لون 7 كرات فقط:

كراستي الأعداد

8

اكتب الرقم 8 بالاتجاه الصحيح:

8 8 8 8 8

أحط بدائرة حول الرقم 8 :

10 8 5 8 7 6
1 2 6 3 5 1 8 3
10 7 6 1 1 2 1 7 1 3
9 8 6 4 5 4 3 8

ألصق 8 اصقات :

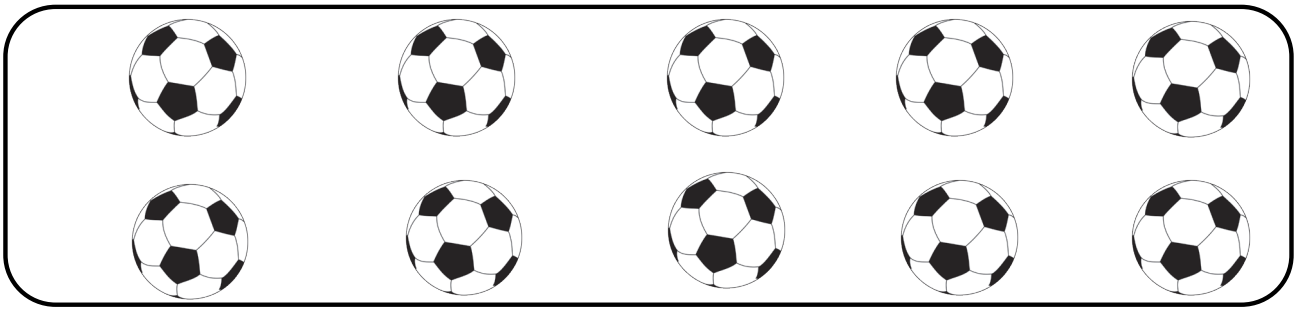

لون 8 كرات فقط:

كراستي الأعداد

9

اكتب الرقم 9 بالاتجاه الصحيح:

9 9 9 9 9

أحط بدائرة حول الرقم 9 :

10 8 5 8 7 6
1 2 6 3 5 1 8 3
10 7 6 1 1 2 1 7 1 3
9 8 6 4 5 4 3 8

ألصق 9 لاصقات :

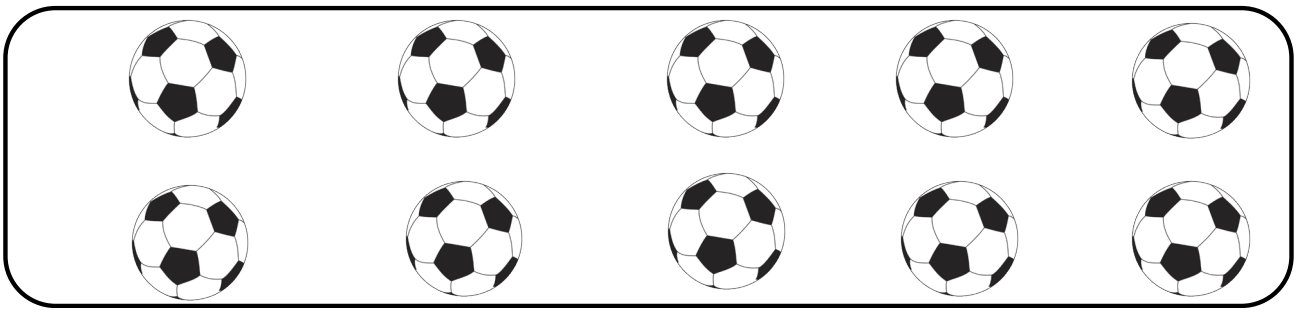

لون 9 كرات فقط:

10

اكتب الرقم 10 بالاتجاه الصحيح:

10 10 10 10

أحط بدائرة حول الرقم 10 :

10 8 5 8 7 6
1 2 6 3 5 1 8 3
10 7 6 1 1 2 1 7 1 3
9 8 6 4 5 4 3 8

ألصق 10 لاصقات :

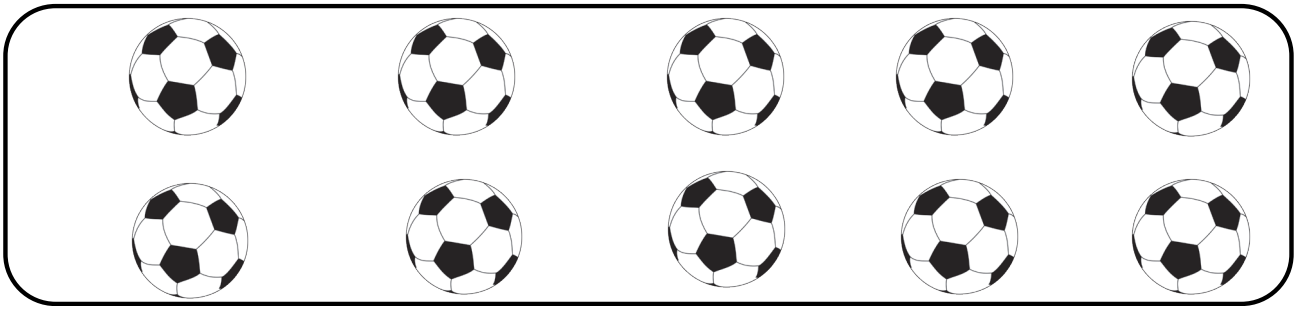

لون 10 كرات فقط:

كراستي
الأعداد

مركز ديما لتطور الطفل

اكتب الارقام:

1 1 1

2 2 2

3 3 3

4 4 4

5 5 5

6 6 6

7 7 7

8 8 8

9 9 9

10 10 10

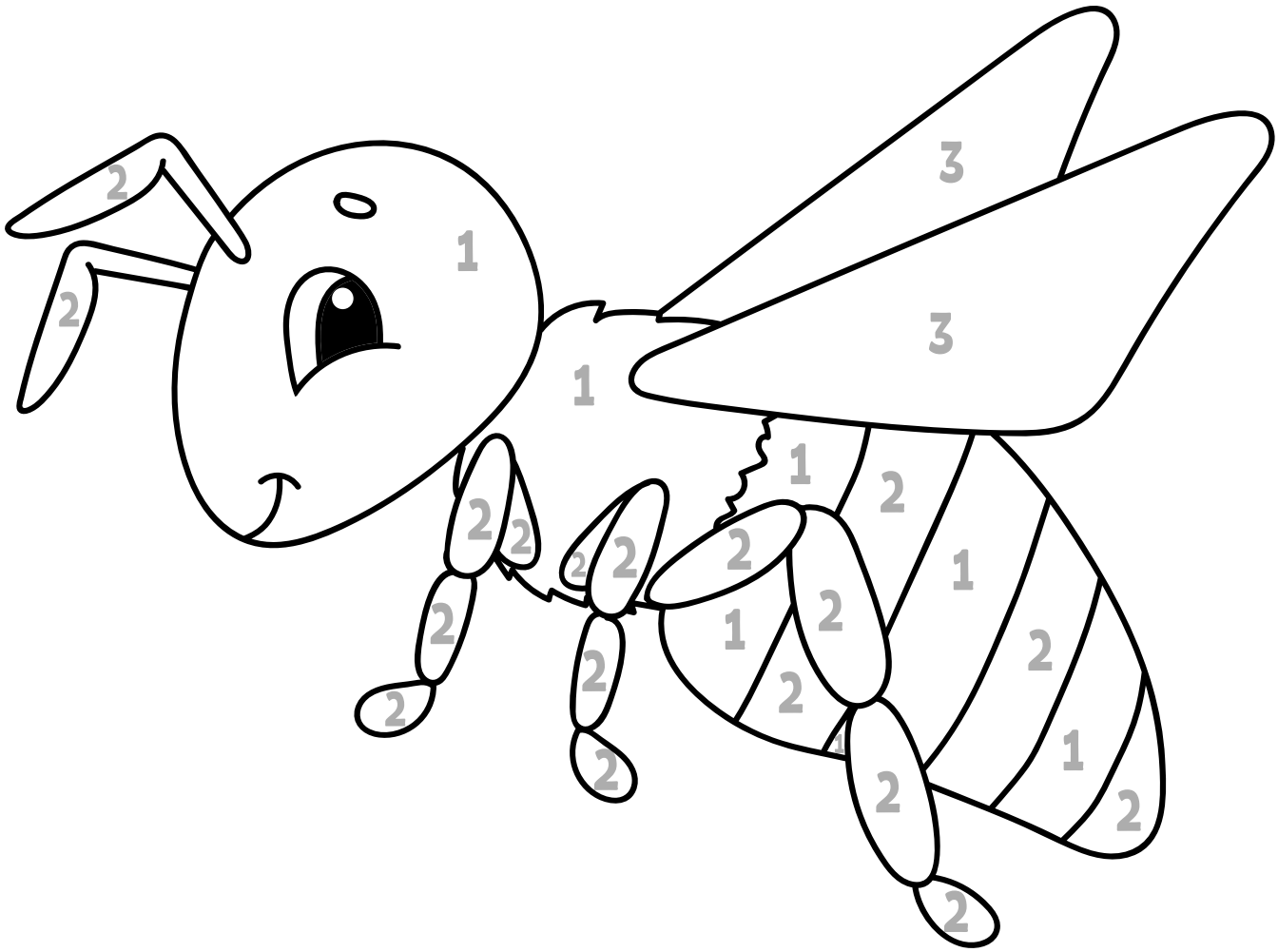

لون الصورة حسب جدول الاعداد والالوان

1

2

3

مركز ديما لتطور الطفل

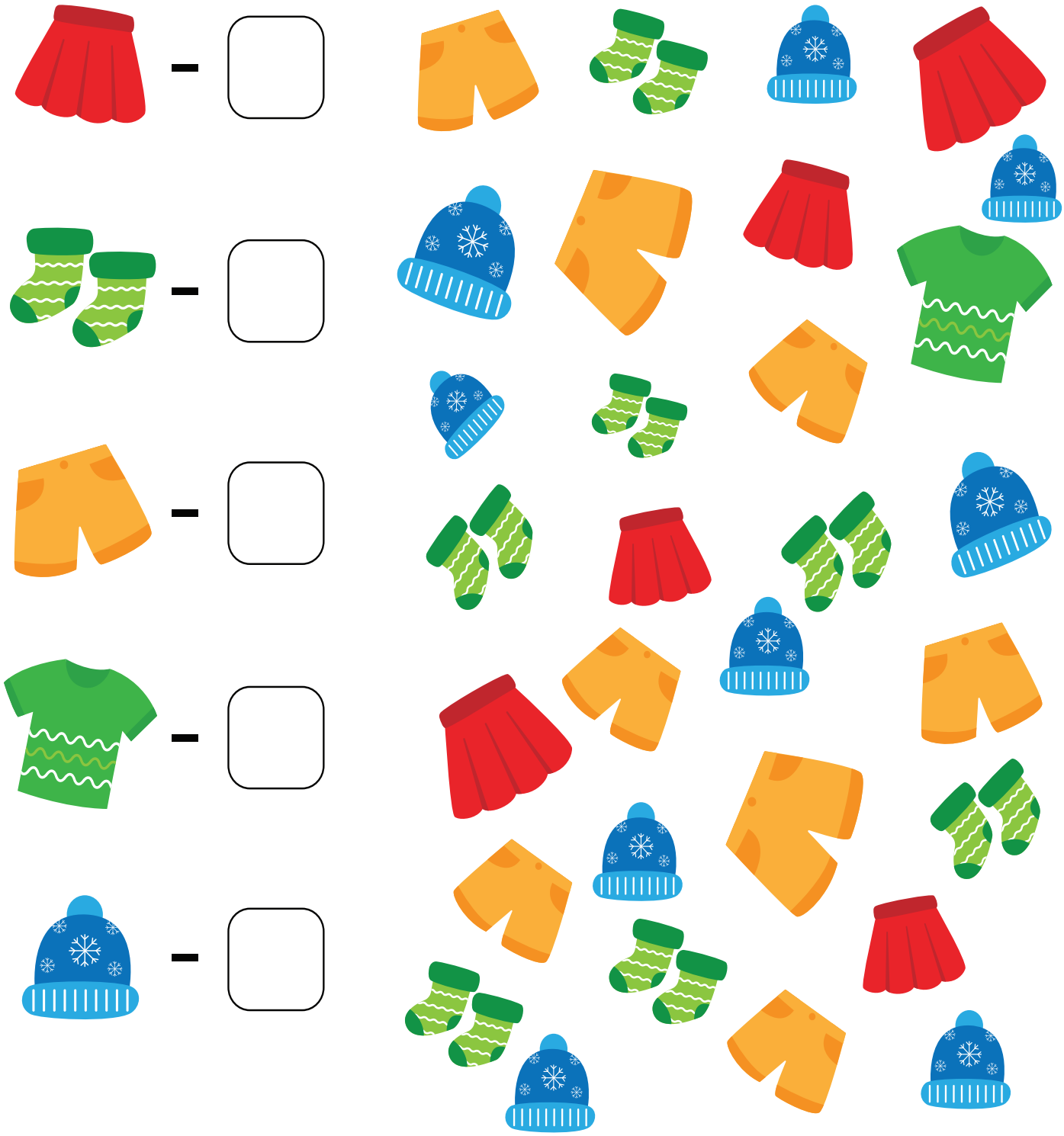

عدّ الاشكال ادناه واكتب عددها في المربع

كراستي الأعداد

حل العمليات الحسابية

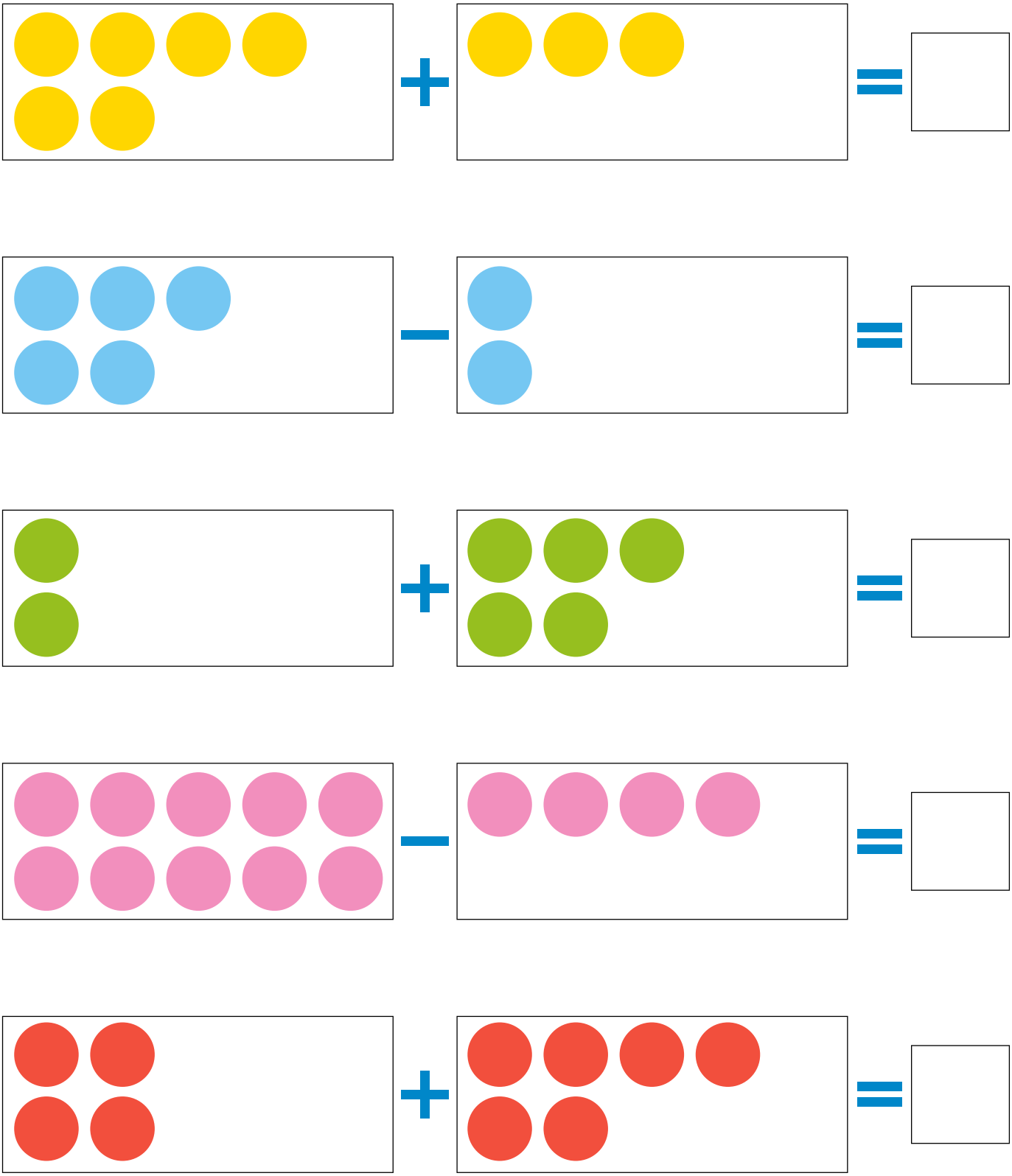

كراستي
الأعداد

اكمل تسلسل الاعداد في كل إطار

0		2
	2	
3	4	
		7
4		6

	6	
2	3	
6		8
	8	
		10